Más elementos

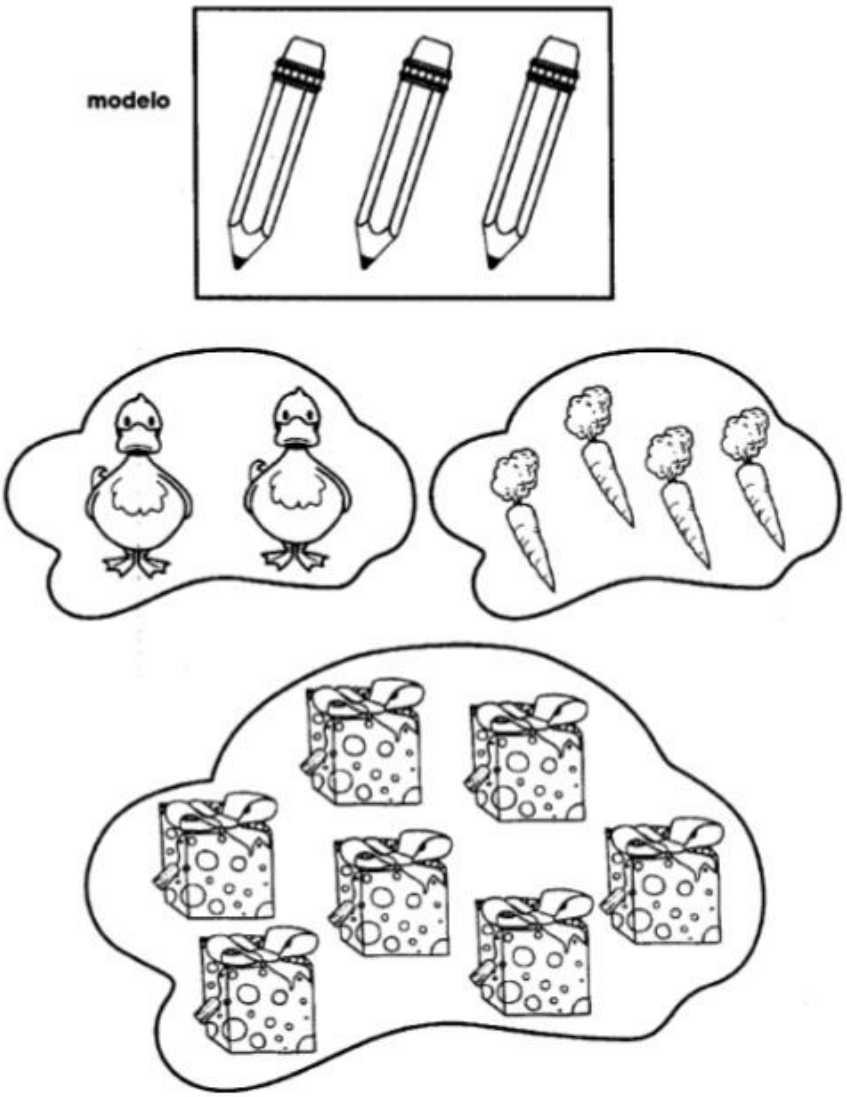

☺ **Pinta** los elementos del conjunto que tienen más elementos que el modelo.

Menos elementos

☺ **Pinta** los elementos del conjunto que tienen menos elementos que el modelo.

modelo

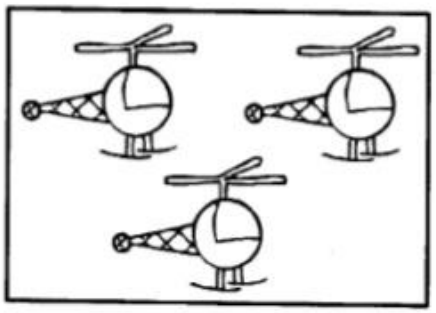

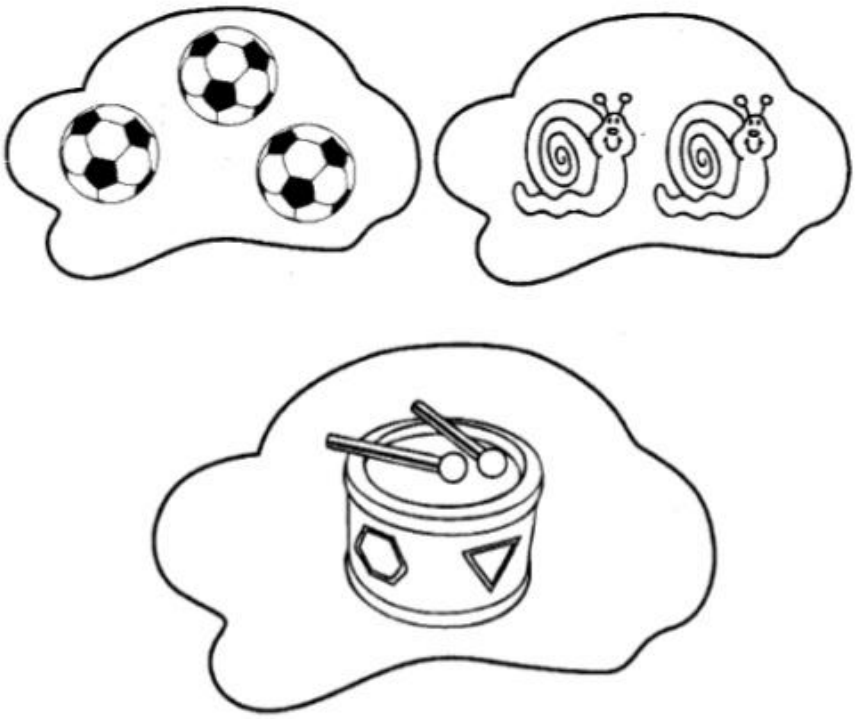

Iguales

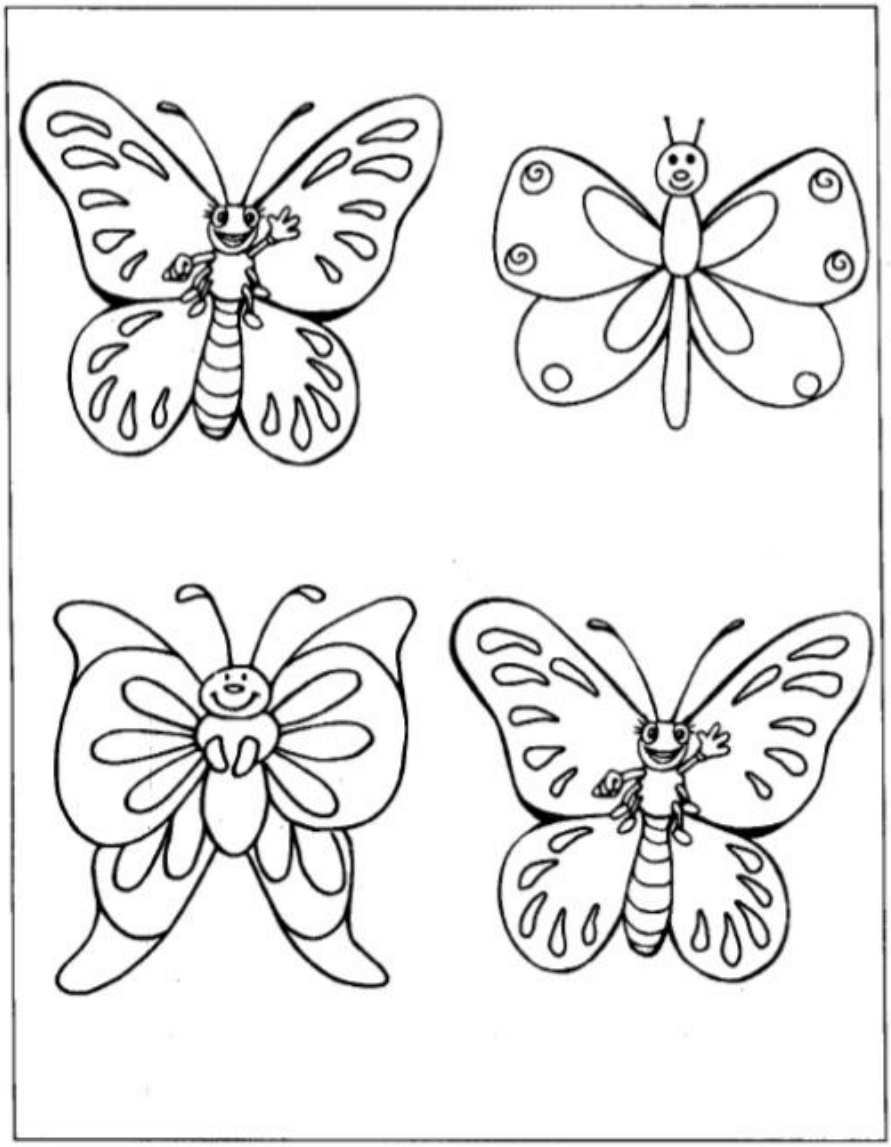

☺ **Pinta** las mariposas que son iguales.

Cuenta y Colorea

Colorea 4 globos de color rojo.

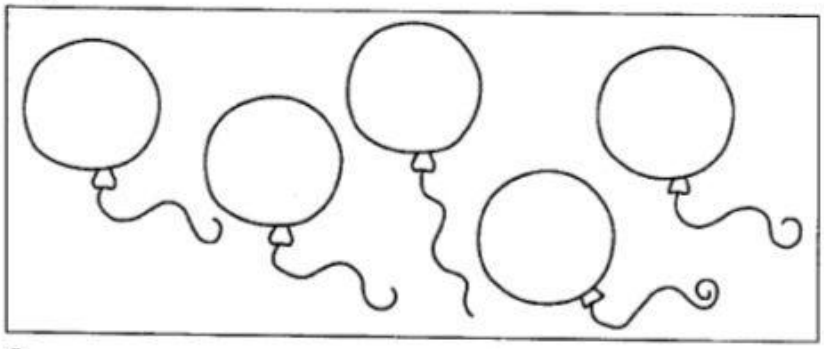

Colorea 2 monos de color anaranjado.

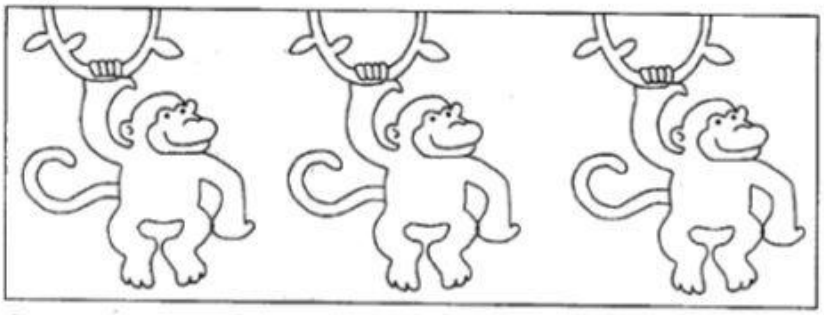

Colorea 1 tijera de color azul.

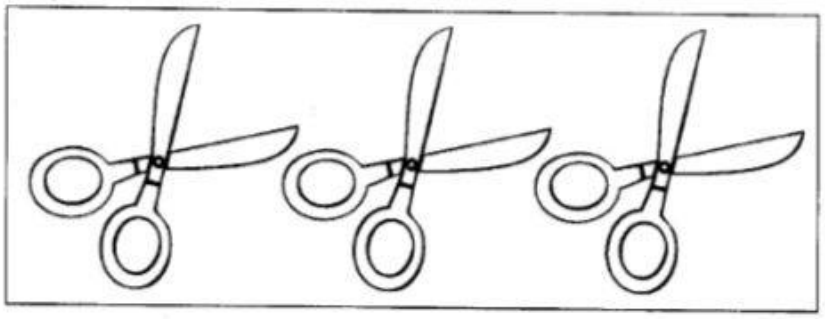

¡Contando!

☺ **Cuenta** y luego **encierra** el número que le corresponde. Colorea.

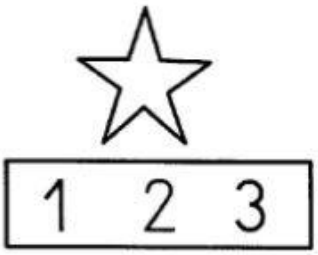

1 2 3

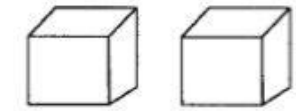

1 2 3

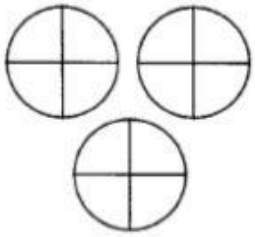

1 2 3

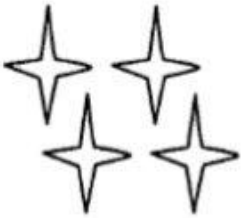

4 5 6

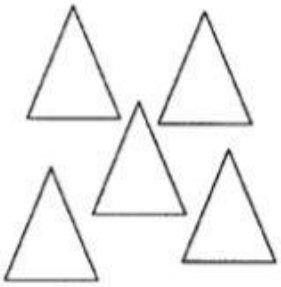

4 5 6

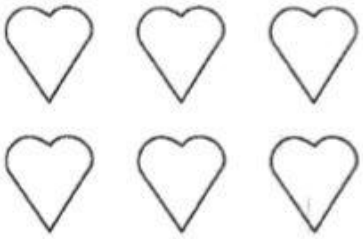

4 5 6

¡Operaciones!

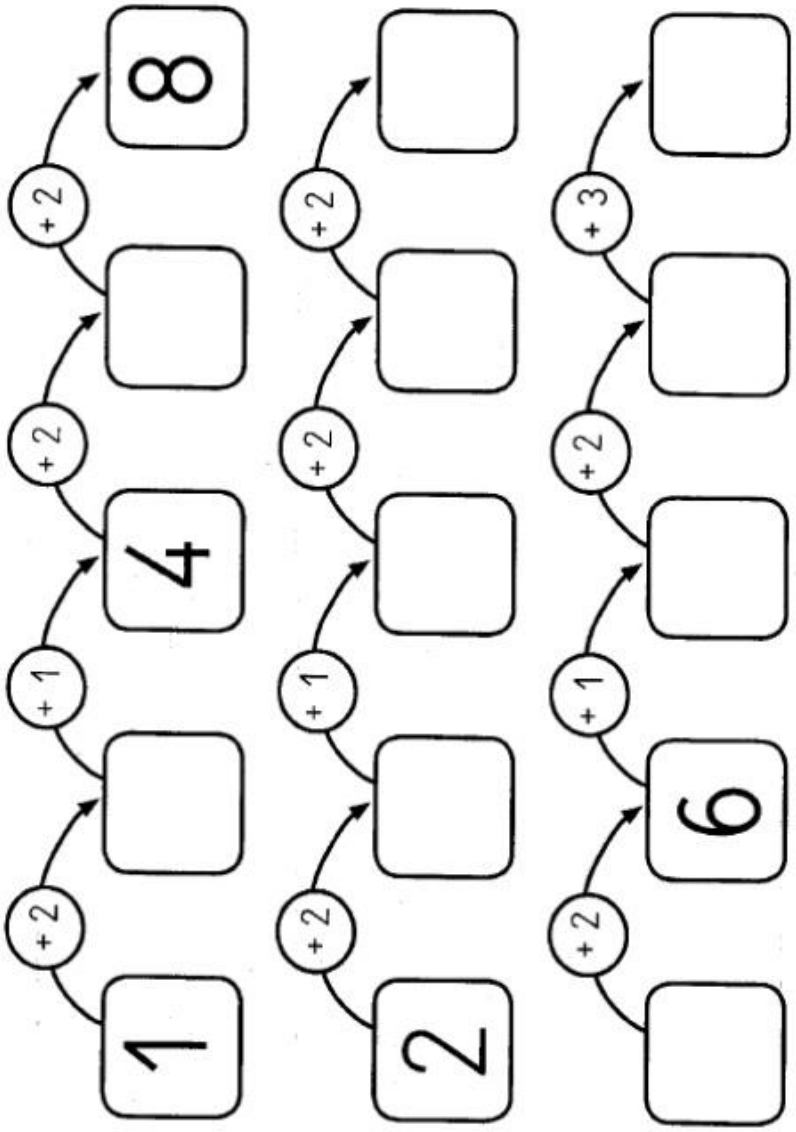

☺ R

MATI

5 AÑOS

Arriba - abajo

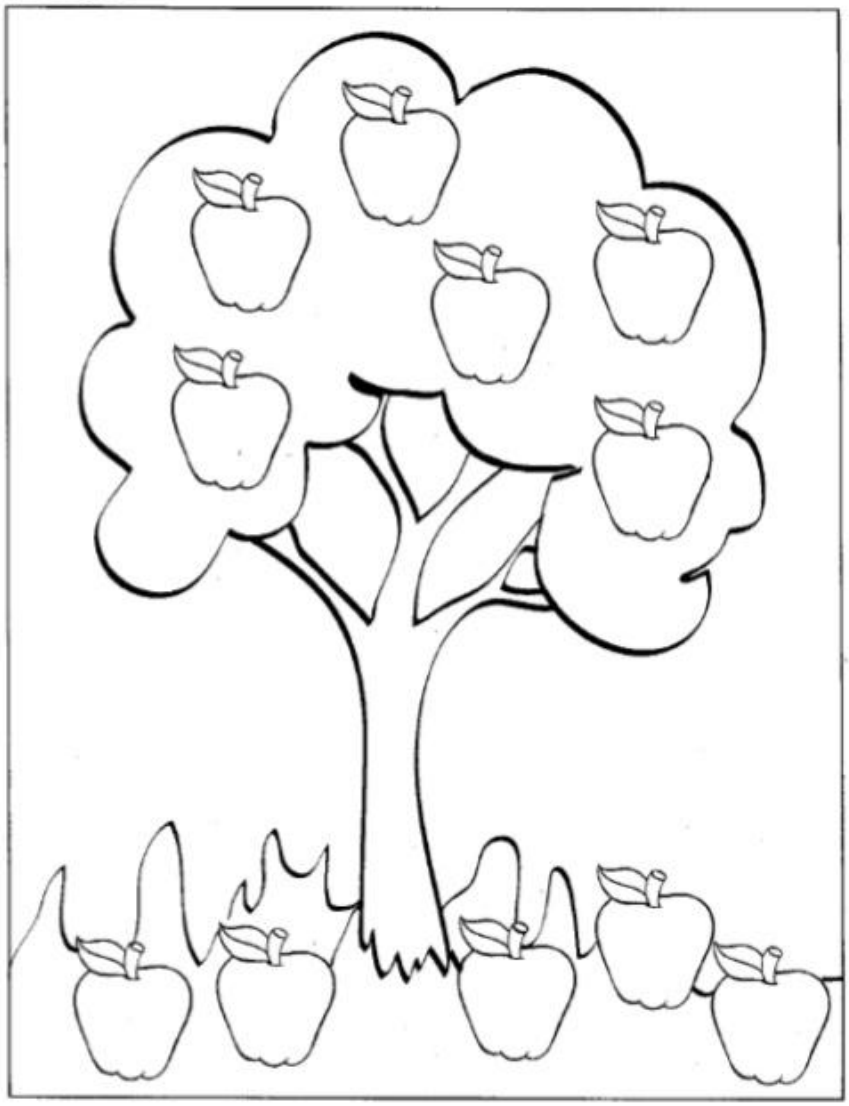

☺ **Colorea** de rojo las manzanas que están ARRIBA y de color amarillo las que están ABAJO.

RAZONAMIENTO MATEMÁTICO

PINTA LOS TRIÁNGULOS

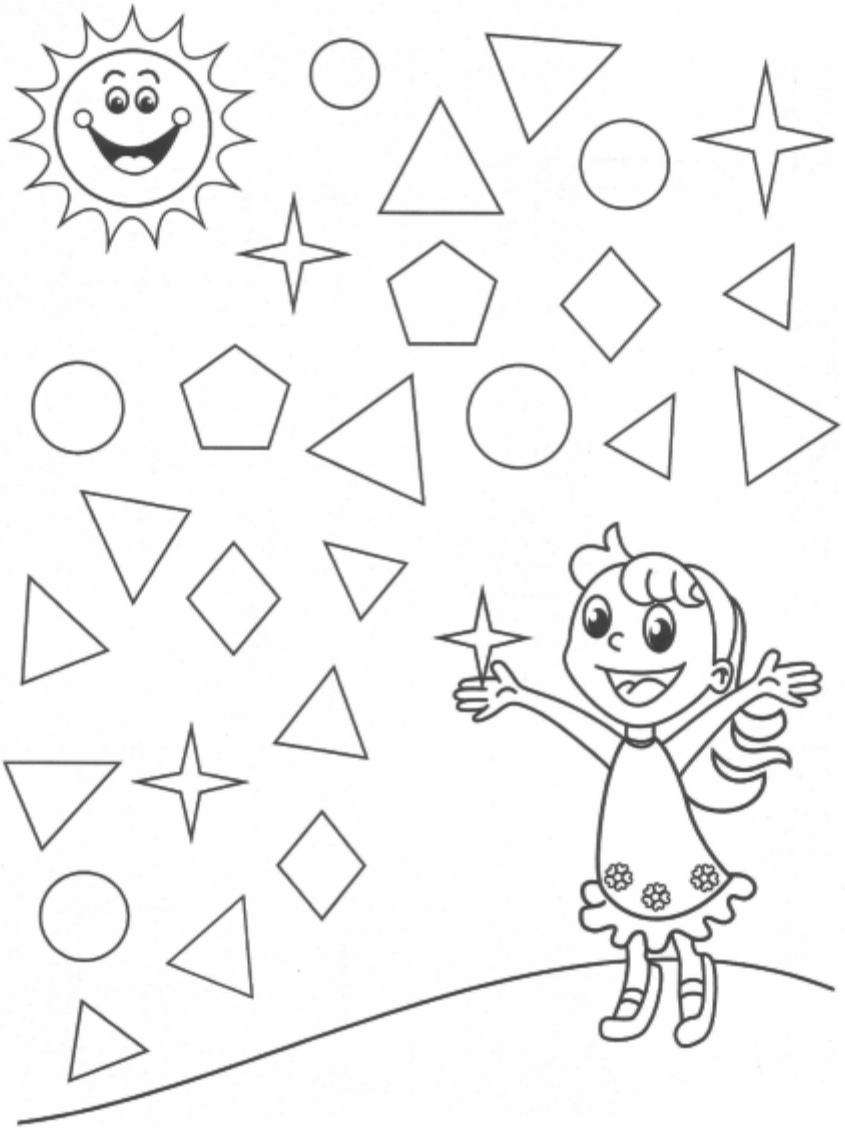

DESCUBRE y PINTA *todos los triángulos que hay en esta escena.*

Anterior - posterior

Capacidad: Identifica posiciones, número anterior y posterior.

1.

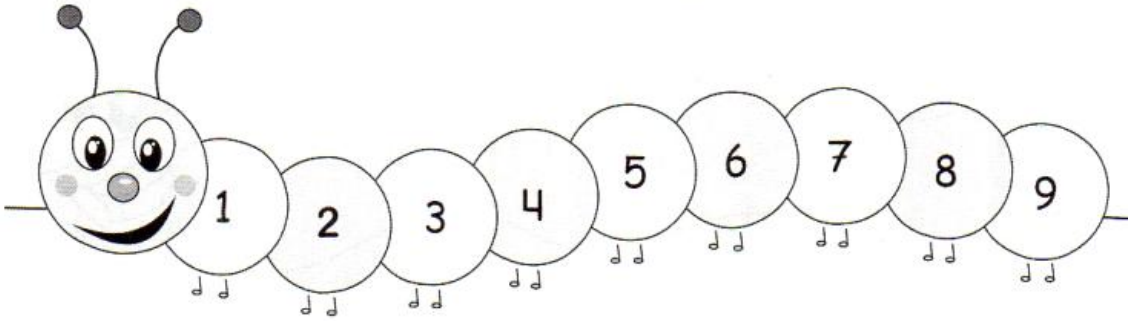

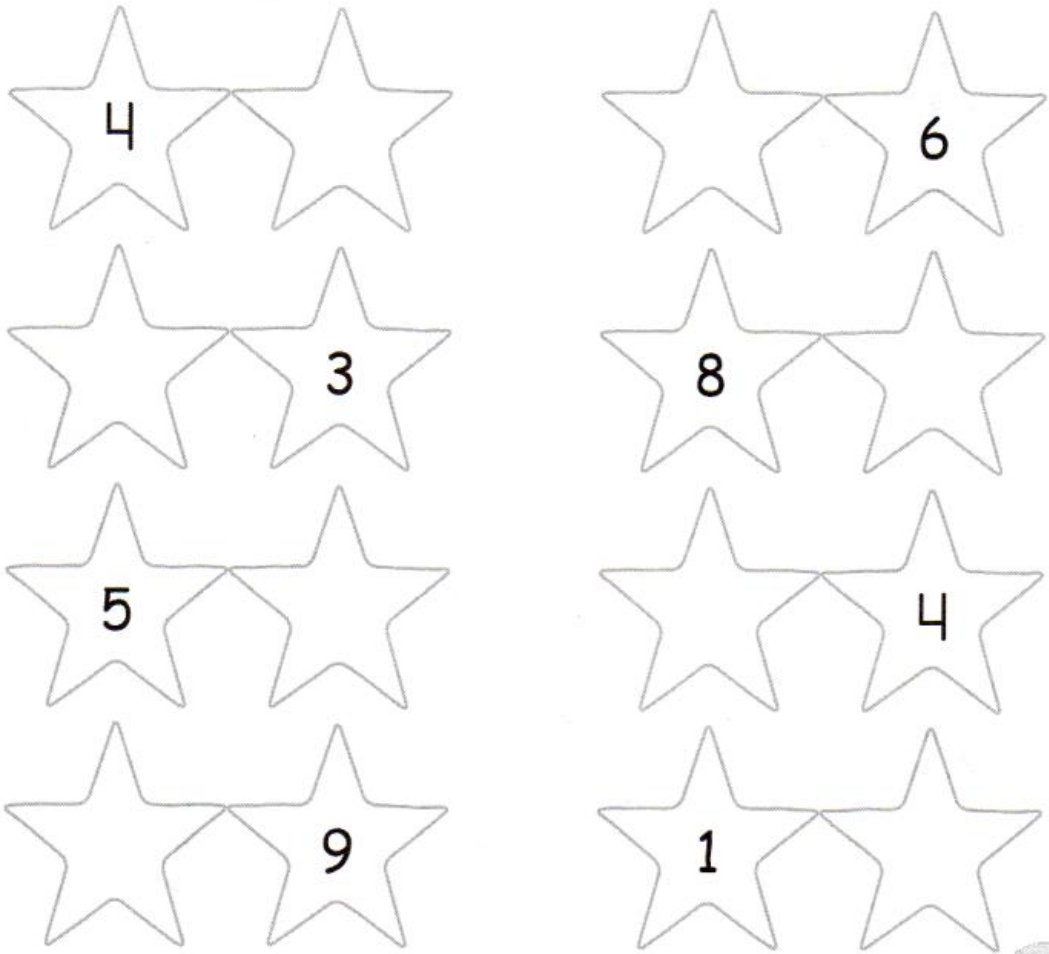

Escribe el número anterior y posterior según corresponda:

Día - Noche

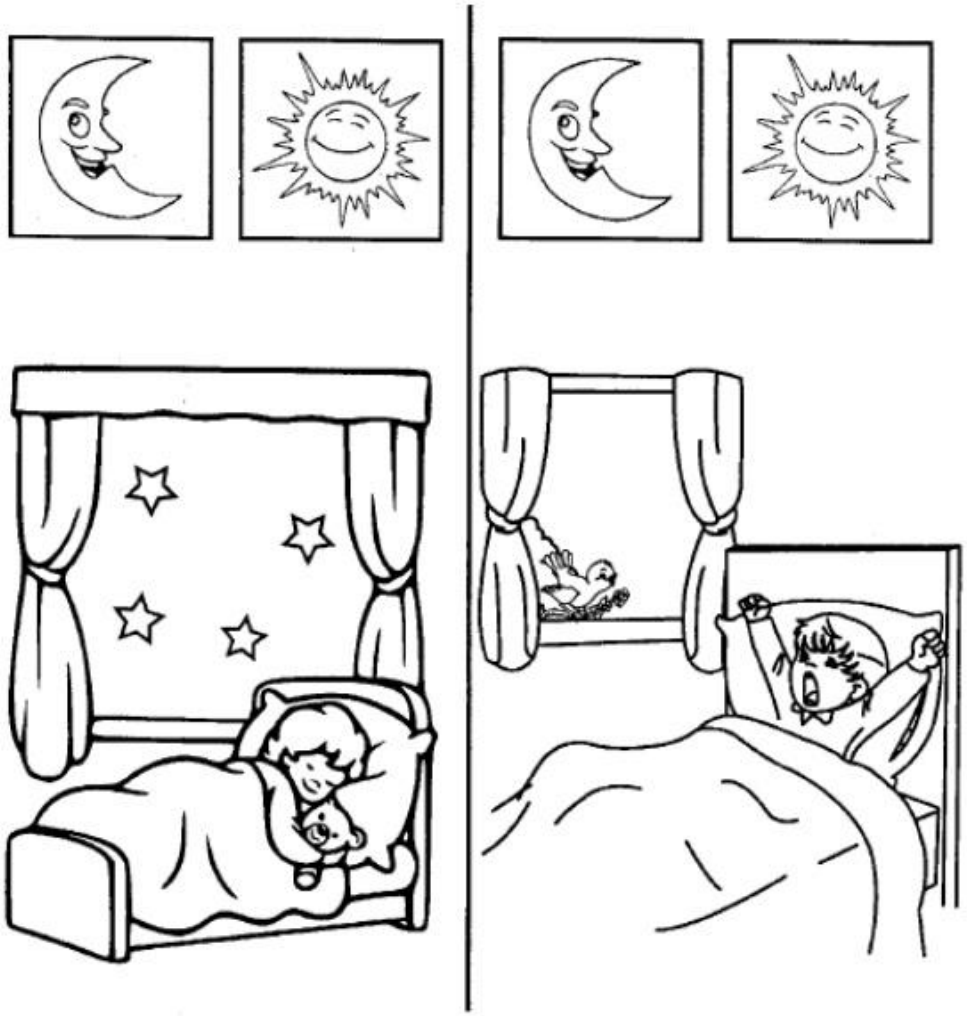

☺ **Marca** con una X en cada imagen según corresponda en cada imagen, **Colorea**.

Nombre: _____

¿Cuántos hay?

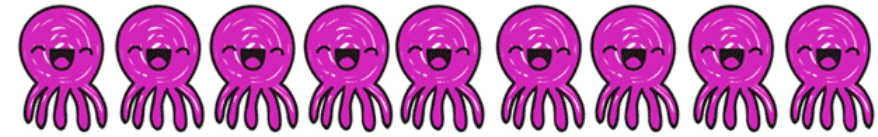

_____

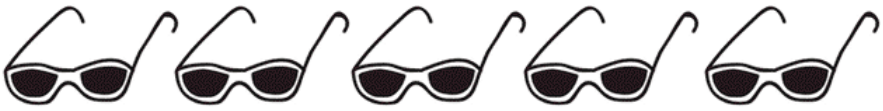

_____

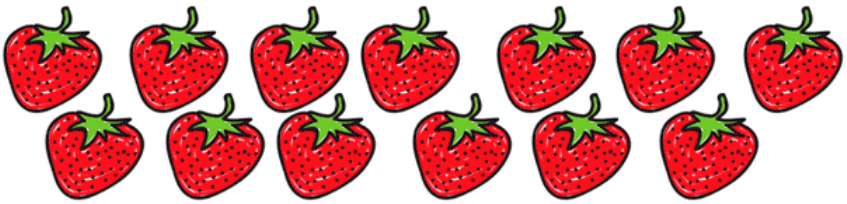

_____

Más o menos

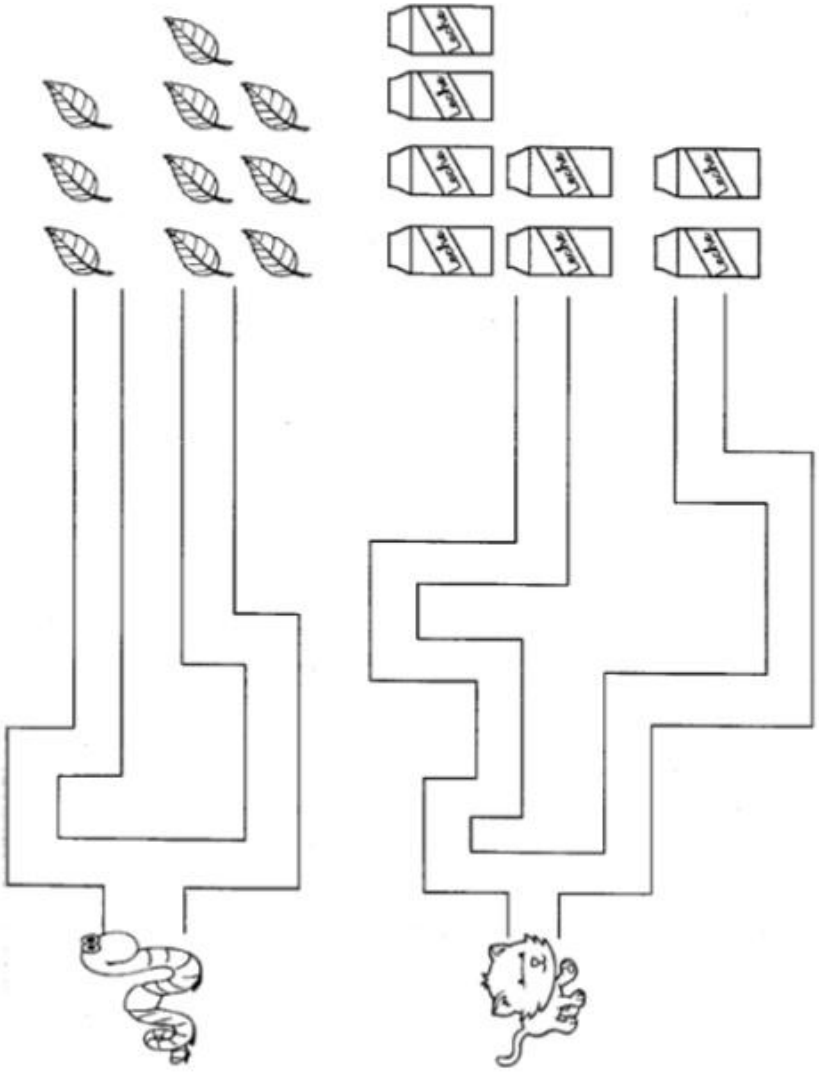

☺ **Ayuda** a los animalitos a encontrar el camino que los lleve al lugar donde hay más alimentos para cada uno de ellos.

NOMBRE:_____ FECHA:_____

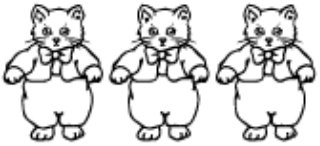

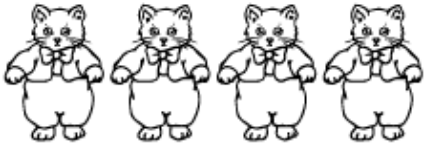

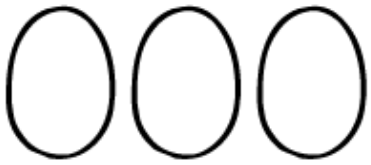

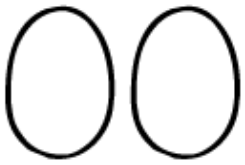

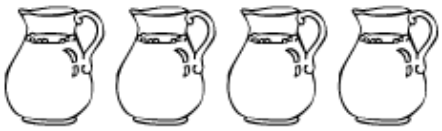

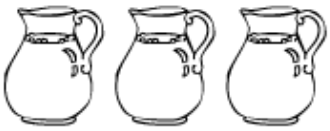

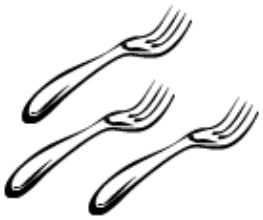

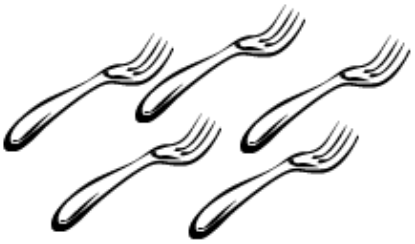

Rodea y pinta el grupo que tiene MAS

RECURSOSAULAPT.BLOGSPOT.COM

VAMOS CONTAR?

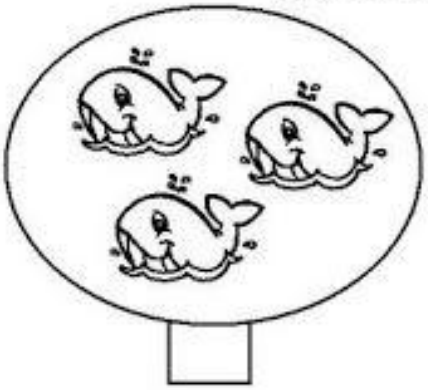

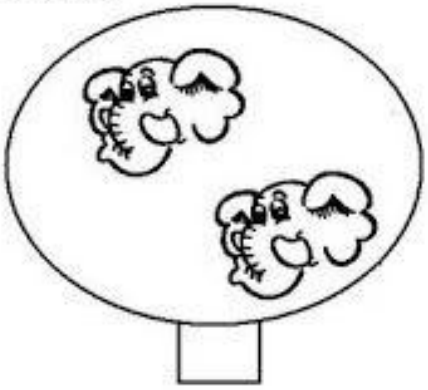

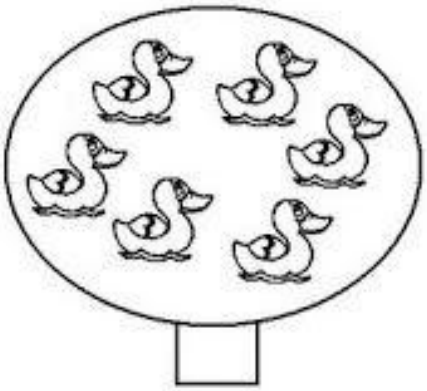

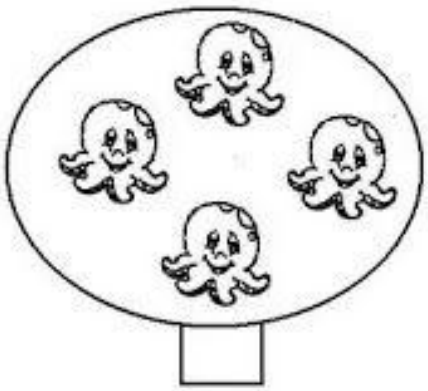

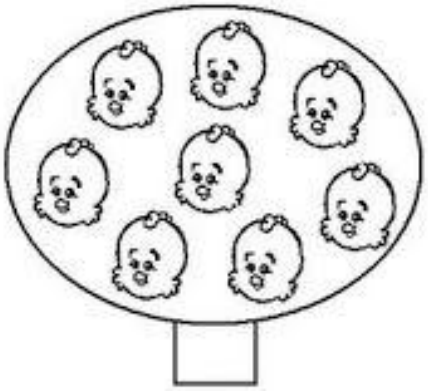

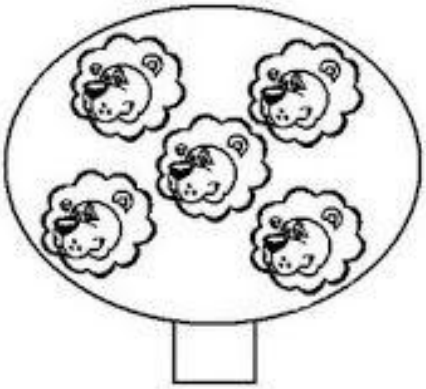

Nombre: _____ Curso: _____ Fecha: _____

Cuántos hay

Rodea el número correcto:

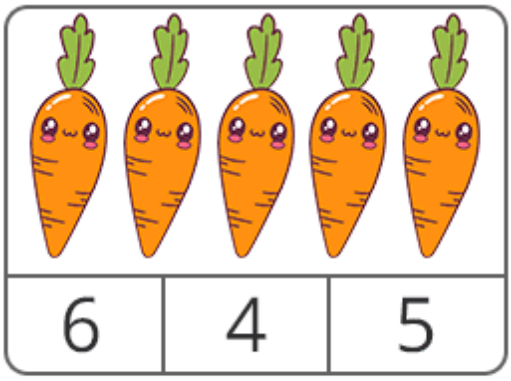

6	4	5

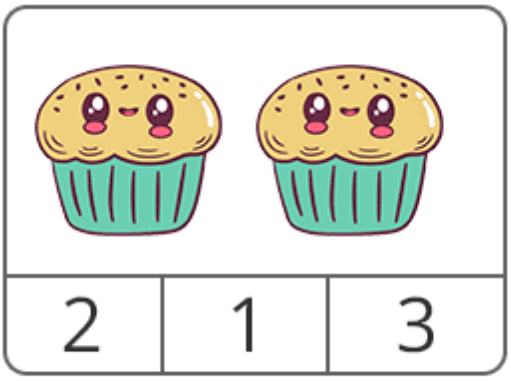

2	1	3

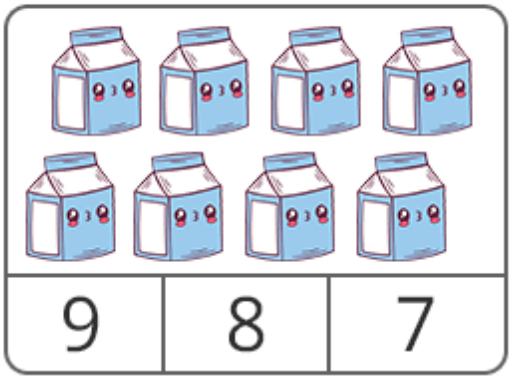

9	8	7

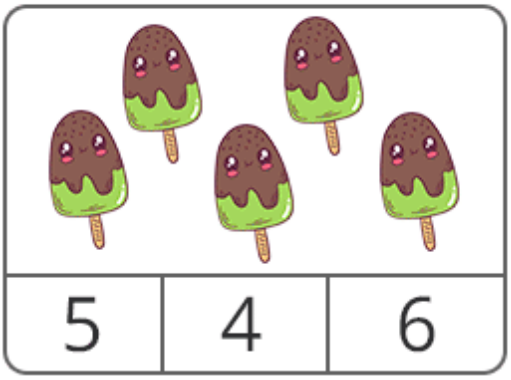

5	4	6

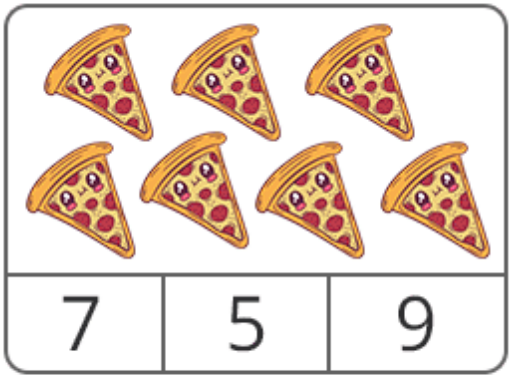

7	5	9

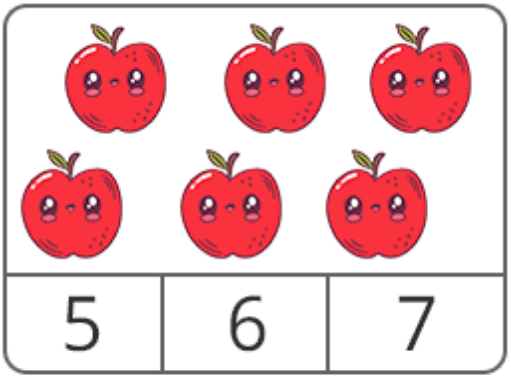

5	6	7

SUMAS

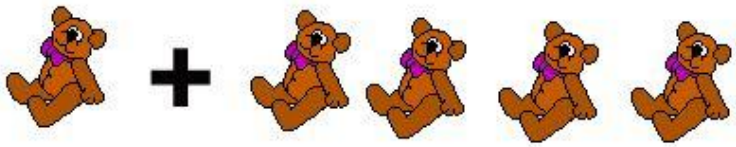	
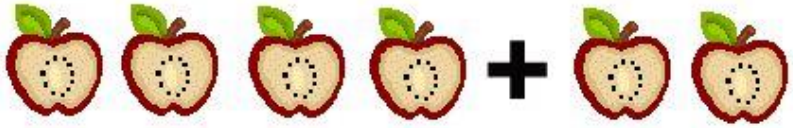	
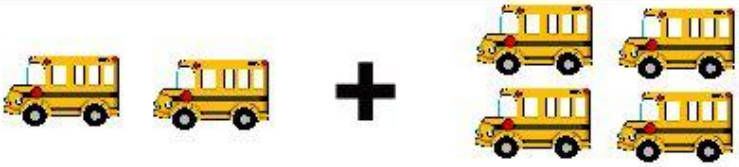	
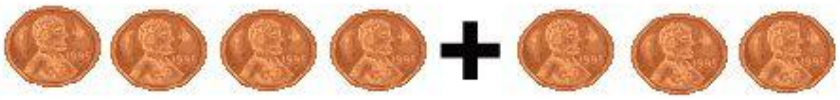	
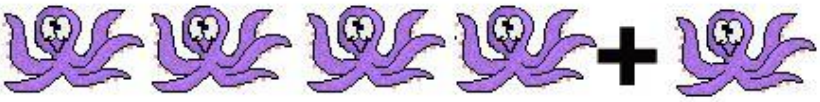	
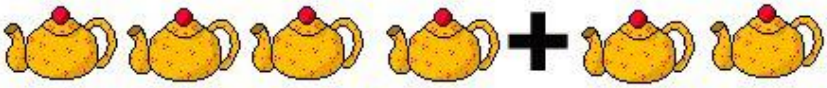	

SUMAS

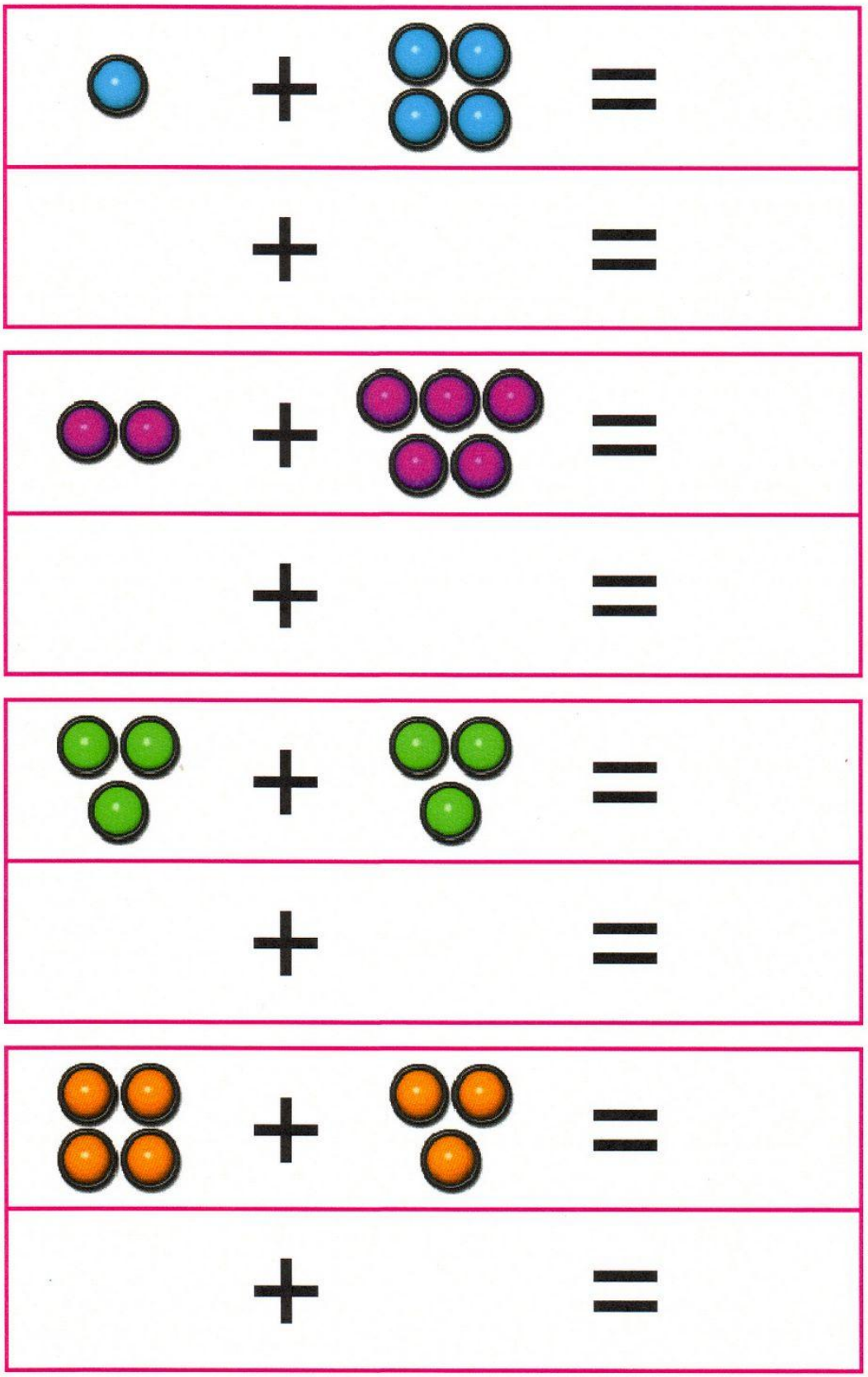

Ficha para preescolar

Autor: Jenniffer Germosen

Nombre:

Fecha:

Asociación de objetos

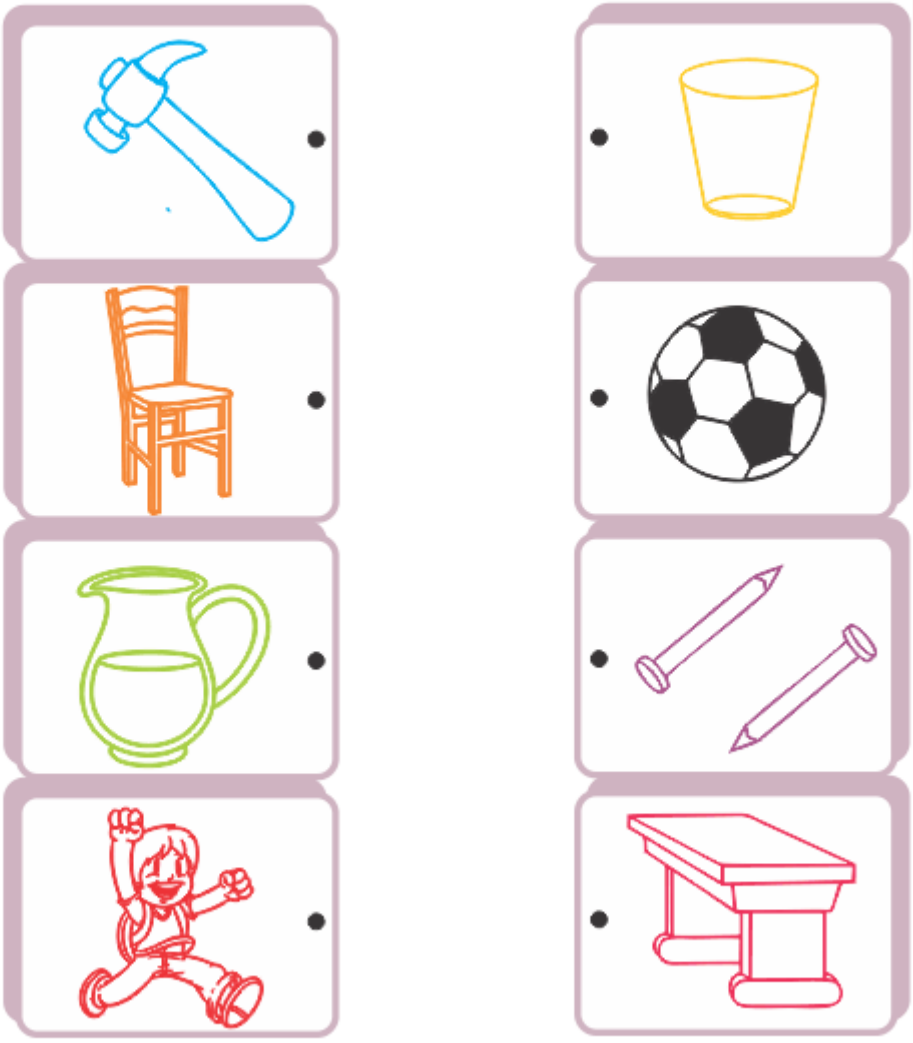

Identifica y une cada objeto con su pareja.

©Copyright materialdeaprendizaje.com

Grande - Pequeño

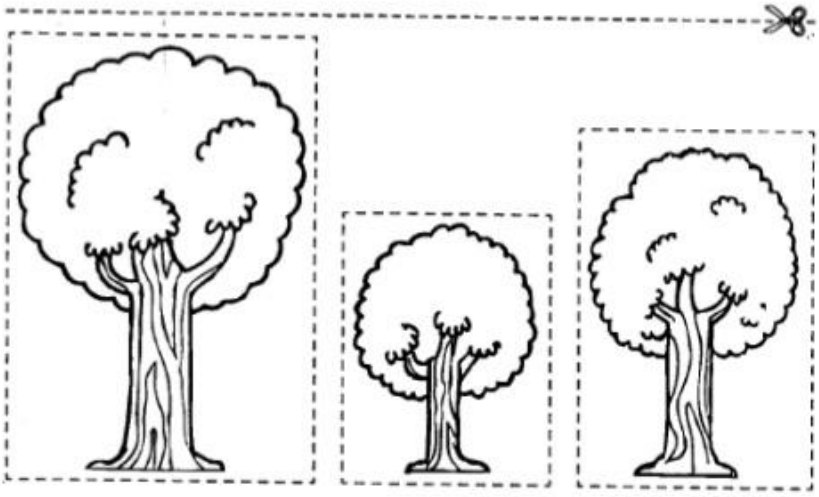

☺ **Pinta** y **recorta** los arboles.

☺ **Ordena** y **pega** del más **grande** al más **pequeño**

GRANDE - PEQUEÑO

MAT AÑOS

Pequeño grande

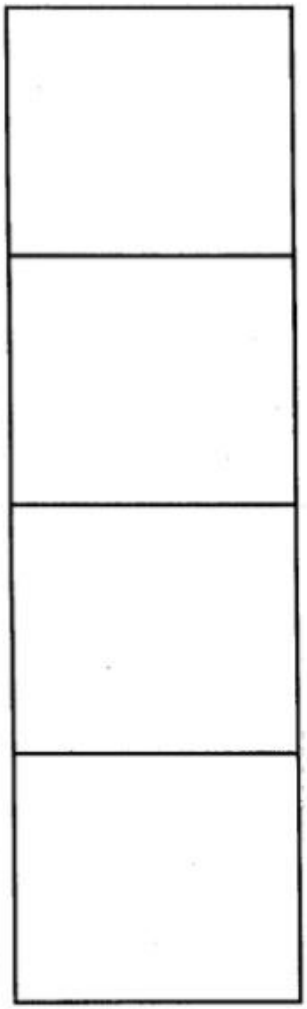

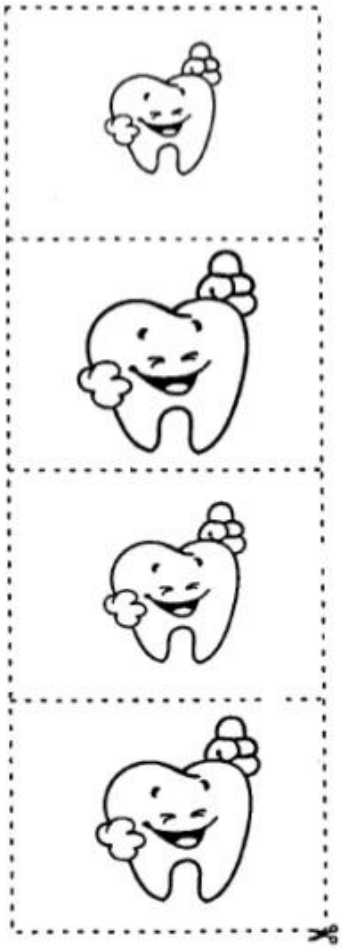

☺ **Corta, ordena y pega** los dientes de forma creciente (del más pequeño al más grande)

MA

AÑOS

Triangulo

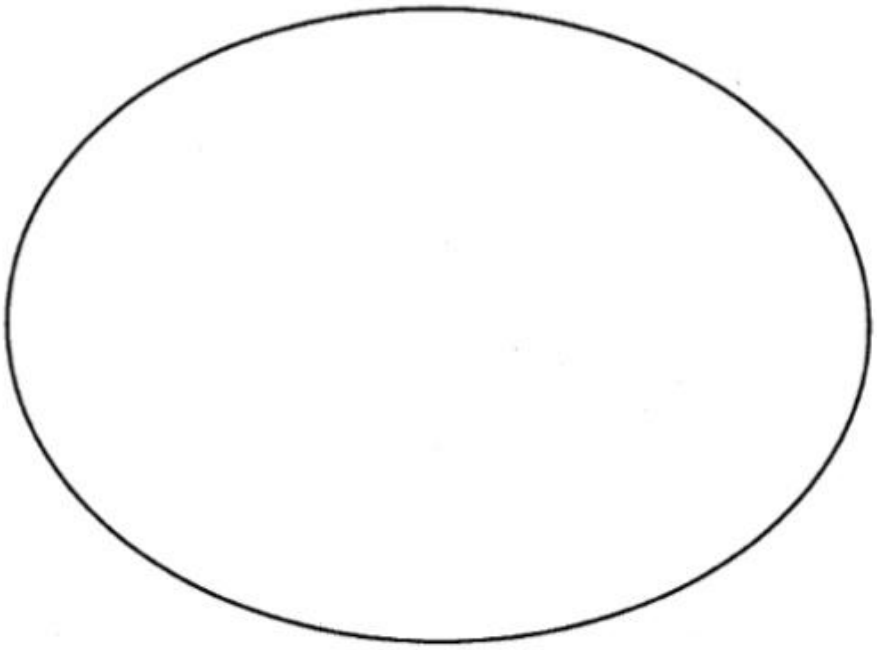

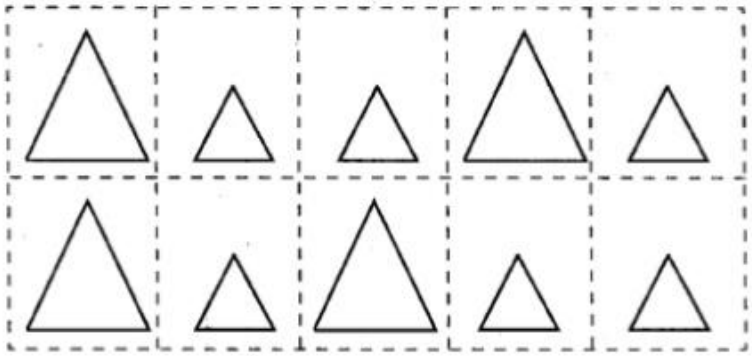

☺ **Forma** un conjunto con los triángulos pequeños.

Muchos - pocos

Capacidad: Compara y describe colecciones de objetos utilizando cuantificadores.

1.

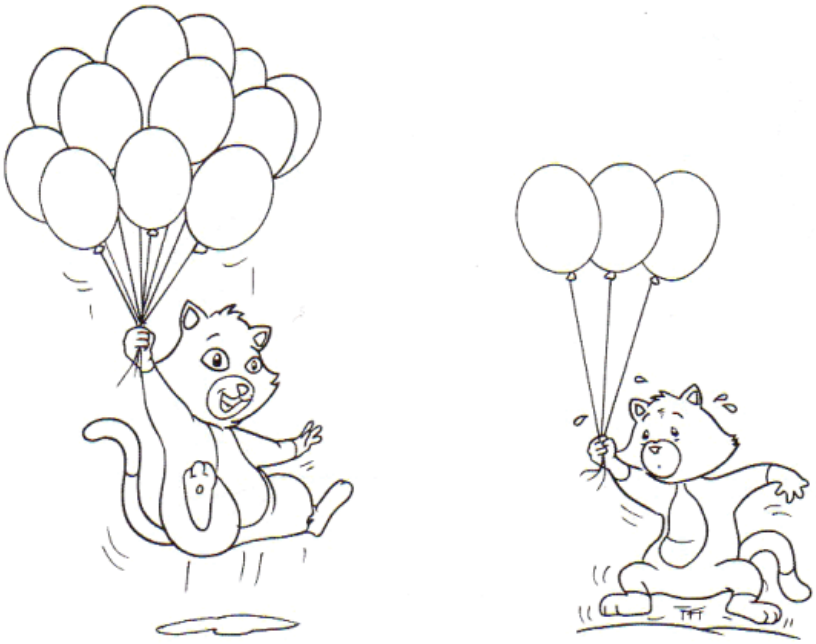

Colorea el dibujo que tiene muchos globos:

2.

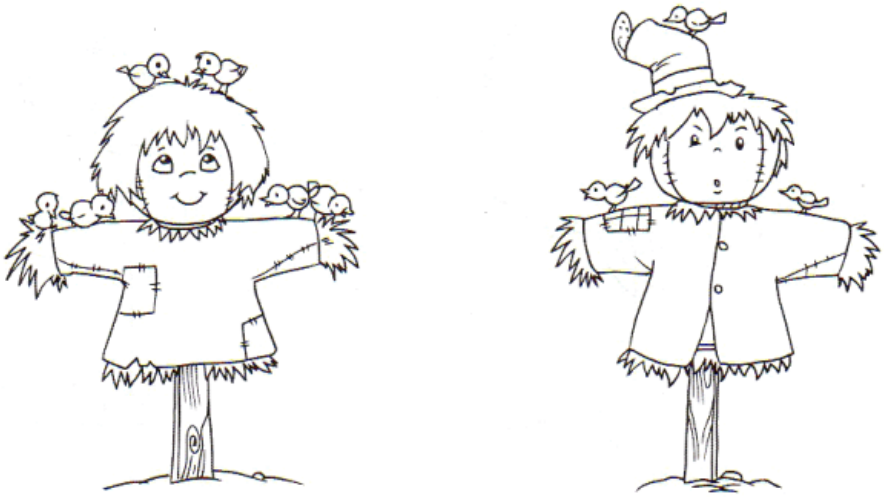

Colorea el dibujo que presenta pocos pájaros:

DENTRO –FUERA

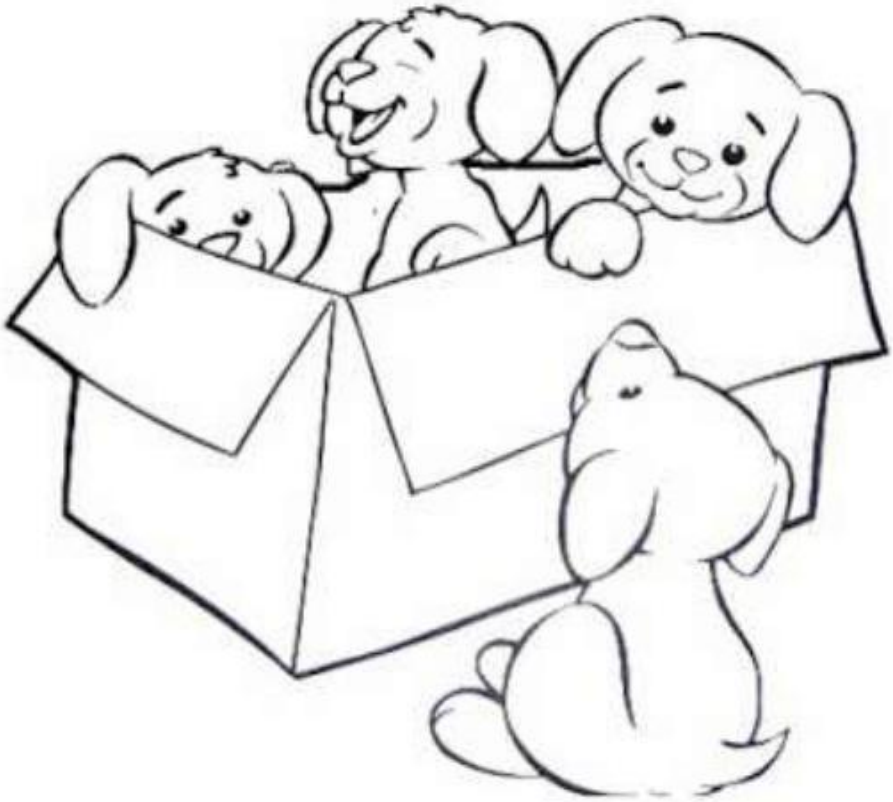

INSTITUCIÓN EDUCATIVA PRIVADA

"Nuestra Señora de Guadalupe"

TAREA: CERCA - LEJOS

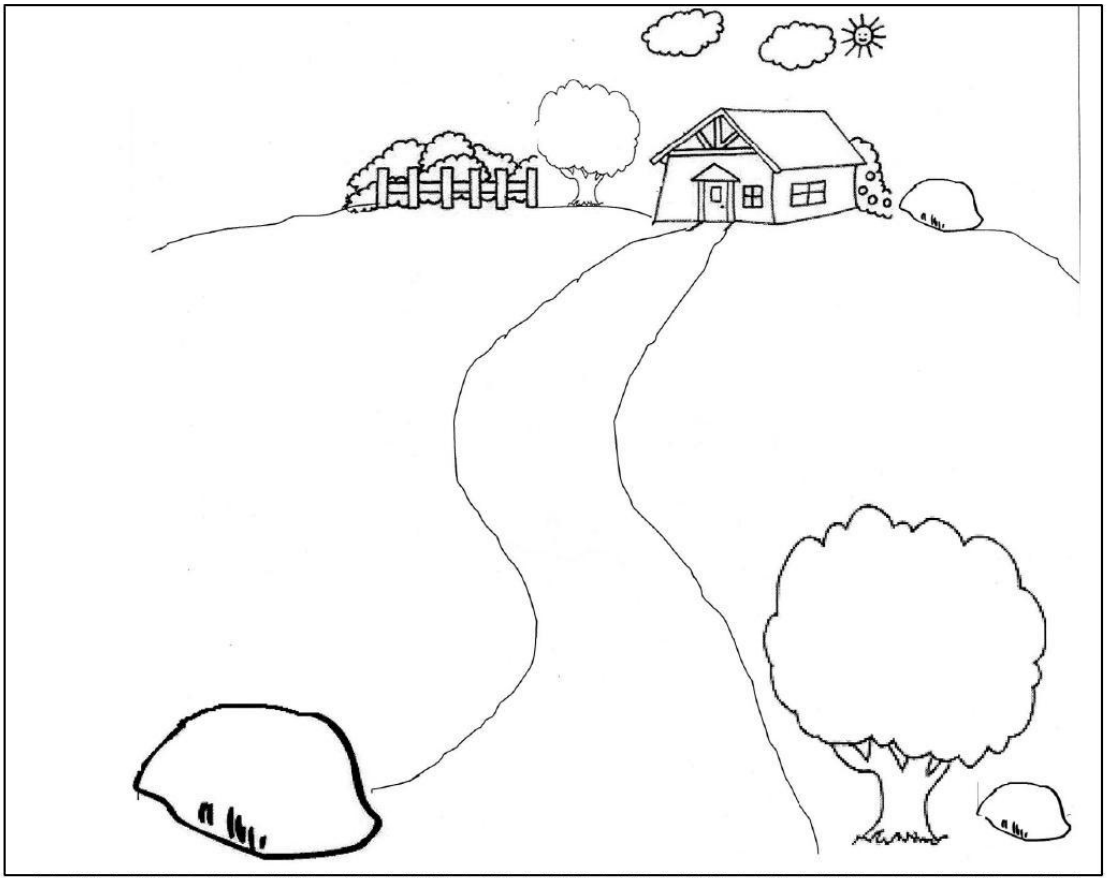

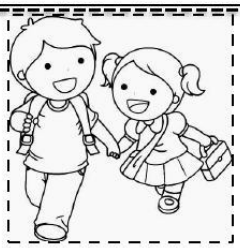

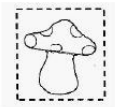

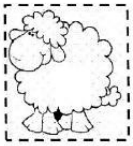

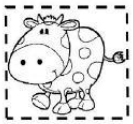

ALUMNO: _____ NIVEL: INICIAL AULA: 5 AÑOS FECHA:17/05/16

Colorea el árbol que esta lejos de la casa y la piedra que está cerca a ella. Recorta las figuras y pega hongo cerca de la piedra grande, la oveja cerca de la casa, la vaca cerca a la piedra pequeña,los niños en el camino lejos de la casa.

Miss: Evelyn Hernández Hijar *¡Triunfadores desde el principio!*

NOMBRE:

2 2 2 2 2 2

2 2 2 2 2 2

2 2 2 2 2 2

2 2 2 2 2 2

Paco Mazos Valero

NOMBRE:

3 3 3 3 3 3 3 3

3 3 3 3 3 3 3 3

3 3 3 3 3 3 3 3

3 3 3 3 3 3 3 3

GesfomediaEditorial

(c) Grupo Gesfomedia-www.gesfomedia.com

educapeques

Número 4

Capacidad: Identifica y establece en colecciones de objetos la relación entre el número y la cantidad.

1.

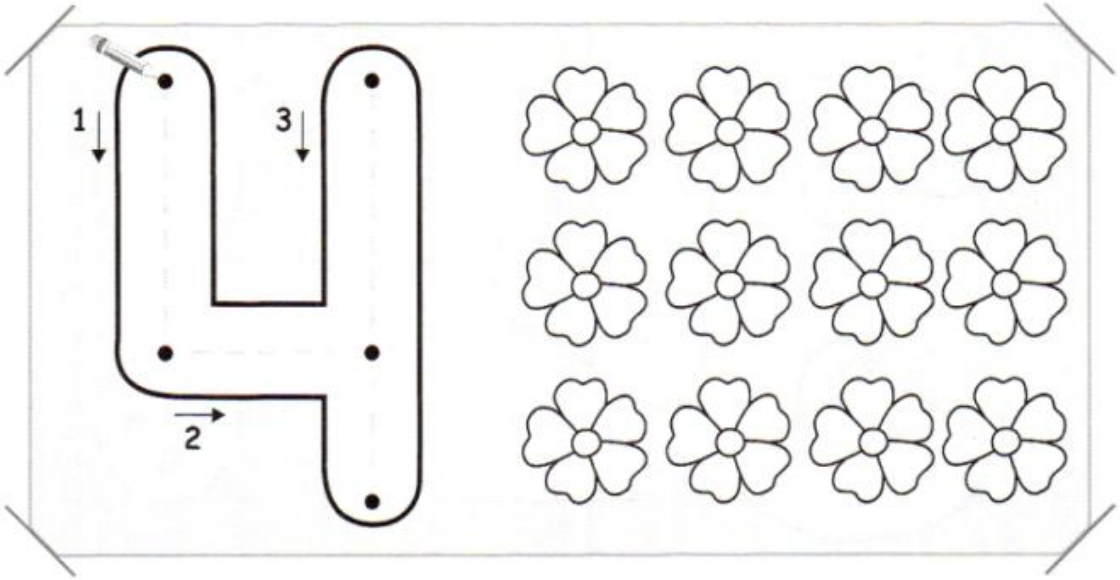

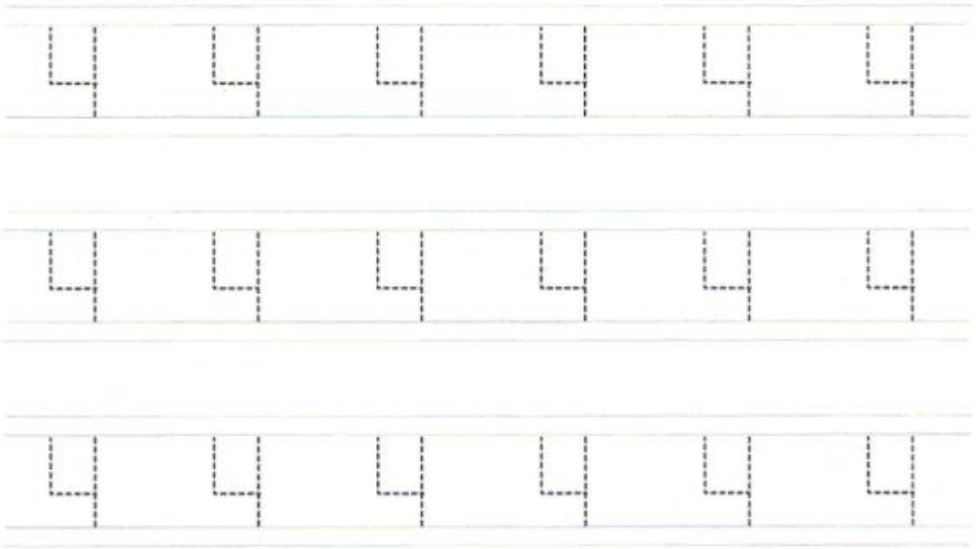

Traza el número 4; luego, forma conjuntos de cuatro elementos y píntalos. Finalmente, completa el recuadro:

Imágenes Educativas

Material fotocopiable 4 años www.imageneseducativas.com

Nombre:_____ Fecha:_____

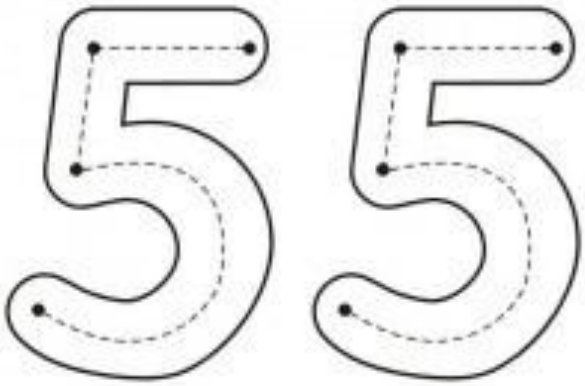

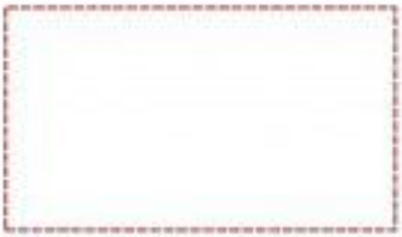

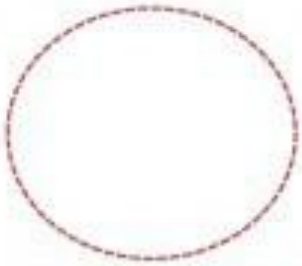

Ficha 18: Repasar los números 5. Pega 5 gomets en el rectángulo y repasa la línea punteada.

@acrilo

Nombre:

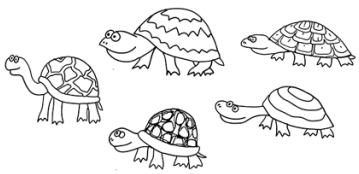

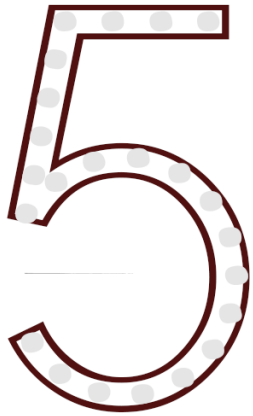

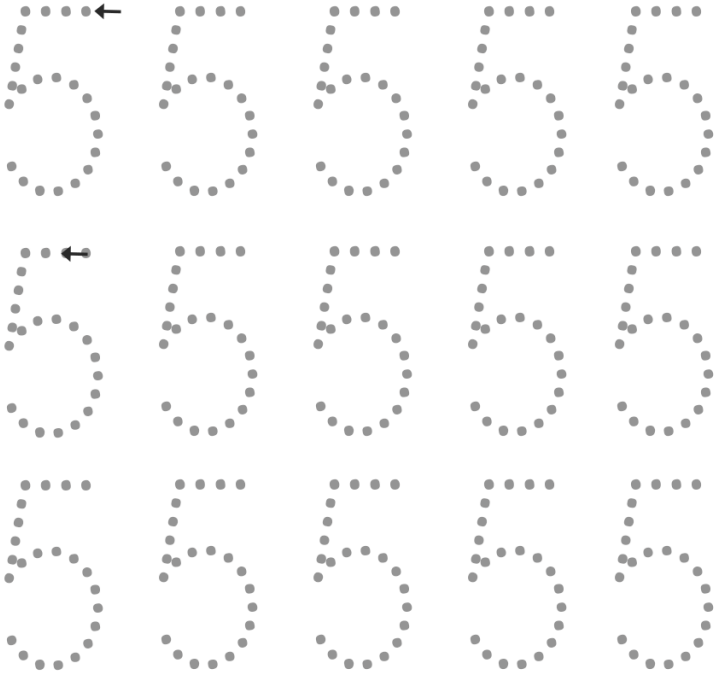

Deberes.net

Encuentra más fichas y recursos educativos en DEBERES.NET

Número 5

Capacidad: Identifica y establece en colecciones de objetos la relación entre el número y la cantidad.

1.

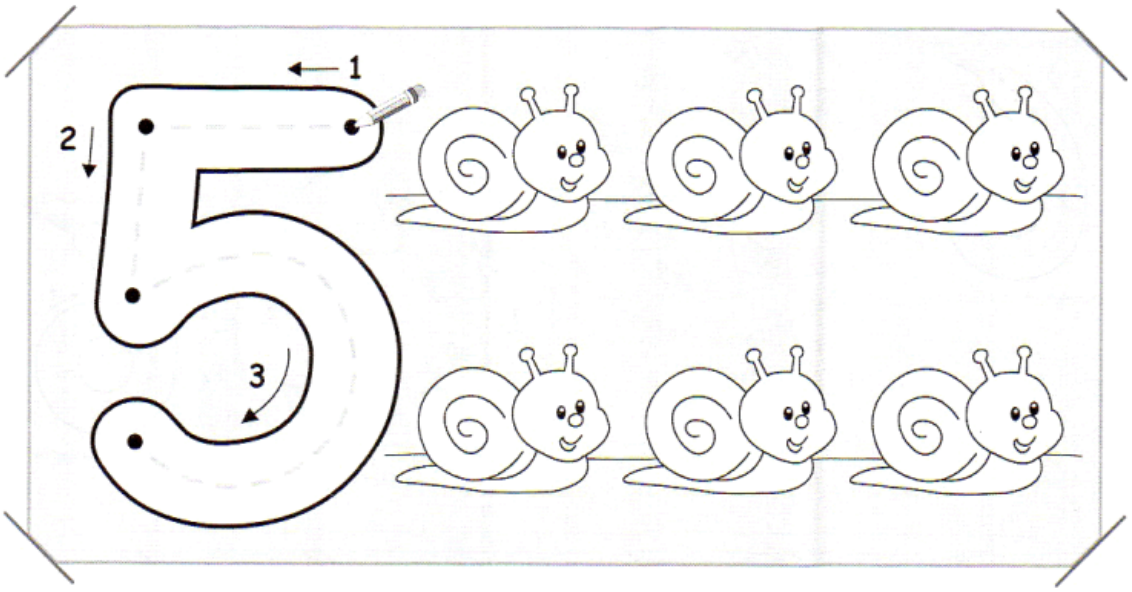

Traza el número 5 y colorea cinco de los caracoles. Finalmente, completa el cuadro:

5 5 5 5 5 5 5

5 5 5 5 5 5 5

5 5 5 5 5 5 5

Número 6

Capacidad: Identifica y establece en colecciones de objetos la relación entre el número y la cantidad.

1.

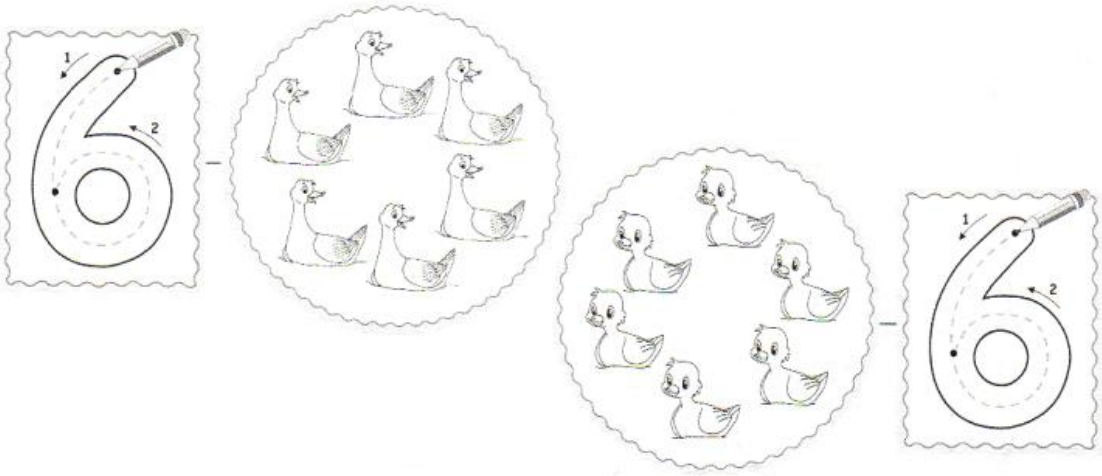

Traza el número 6; luego, cuenta y colorea los elementos de cada conjunto. Finalmente, completa el cuadro:

6 6 6 6 6 6

6 6 6 6 6 6

6 6 6 6 6 6

6 6 6 6 6 6

NOMBRE:

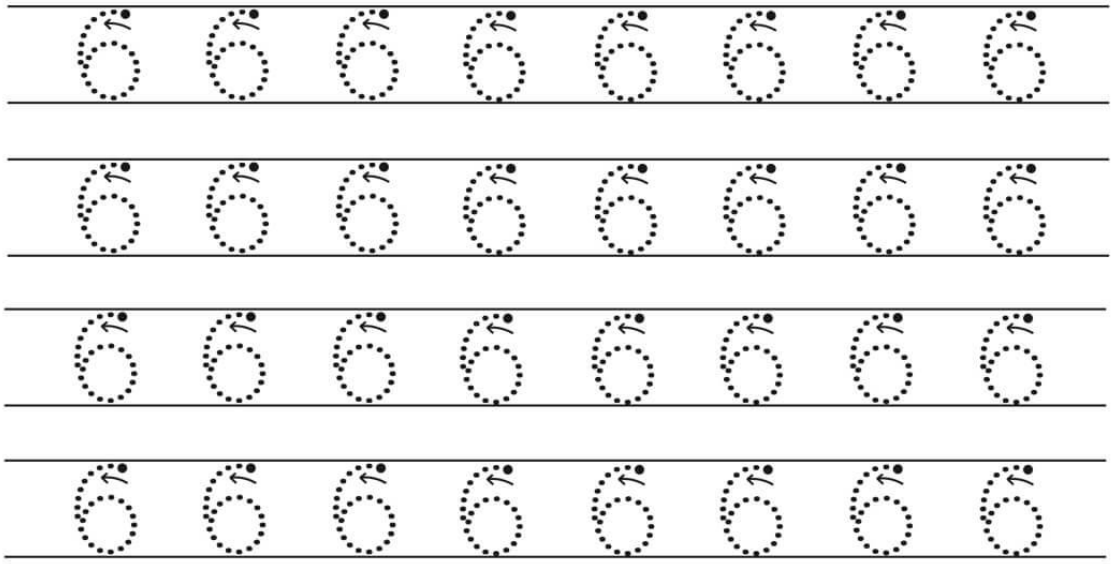

GesfomediaEditorial

(c) Grupo Gesfomedia-www.gesfomedia.com

educapeques

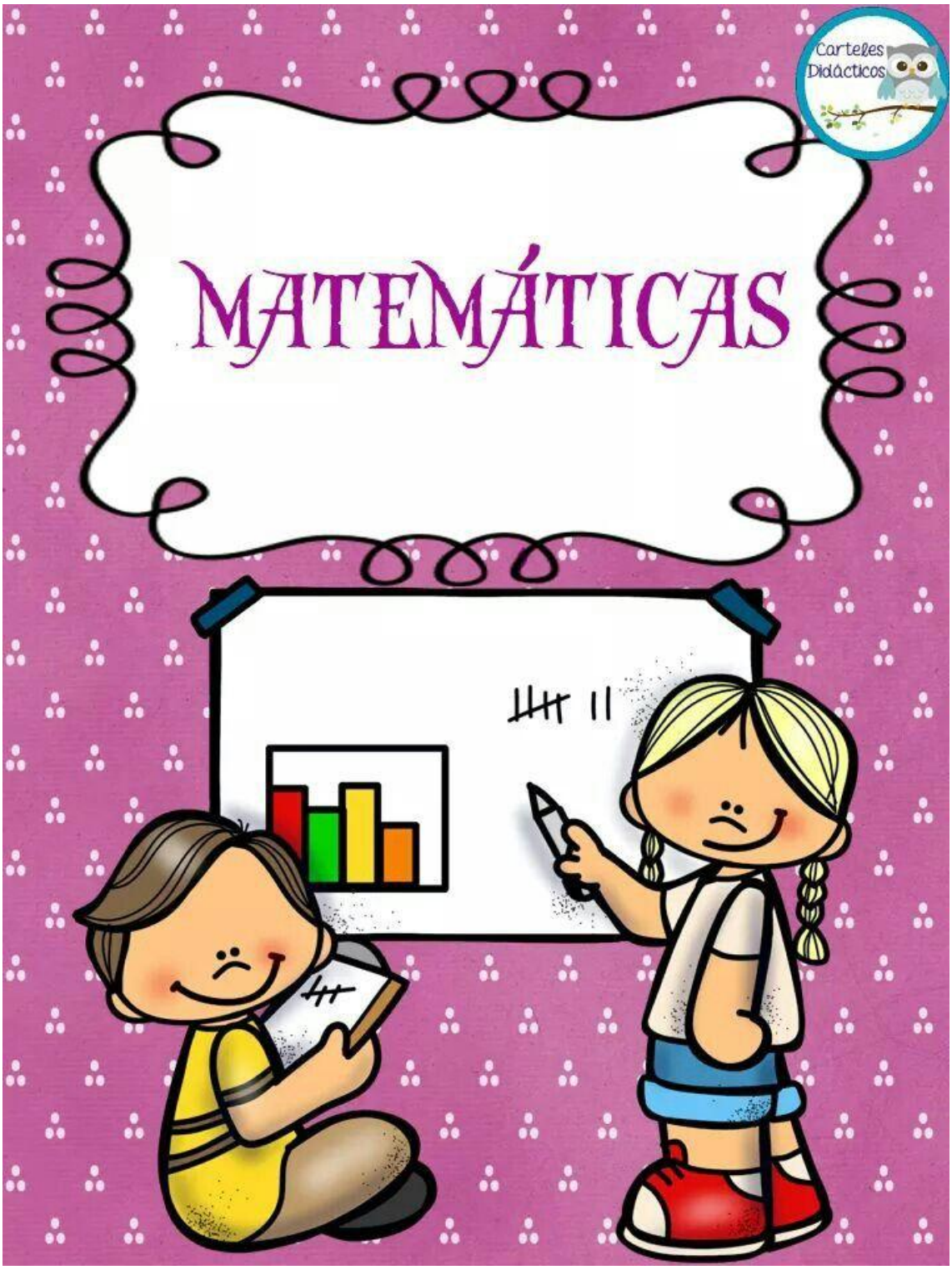

NOMBRE:

CURSO: